## Corrigé de l'exercice 1

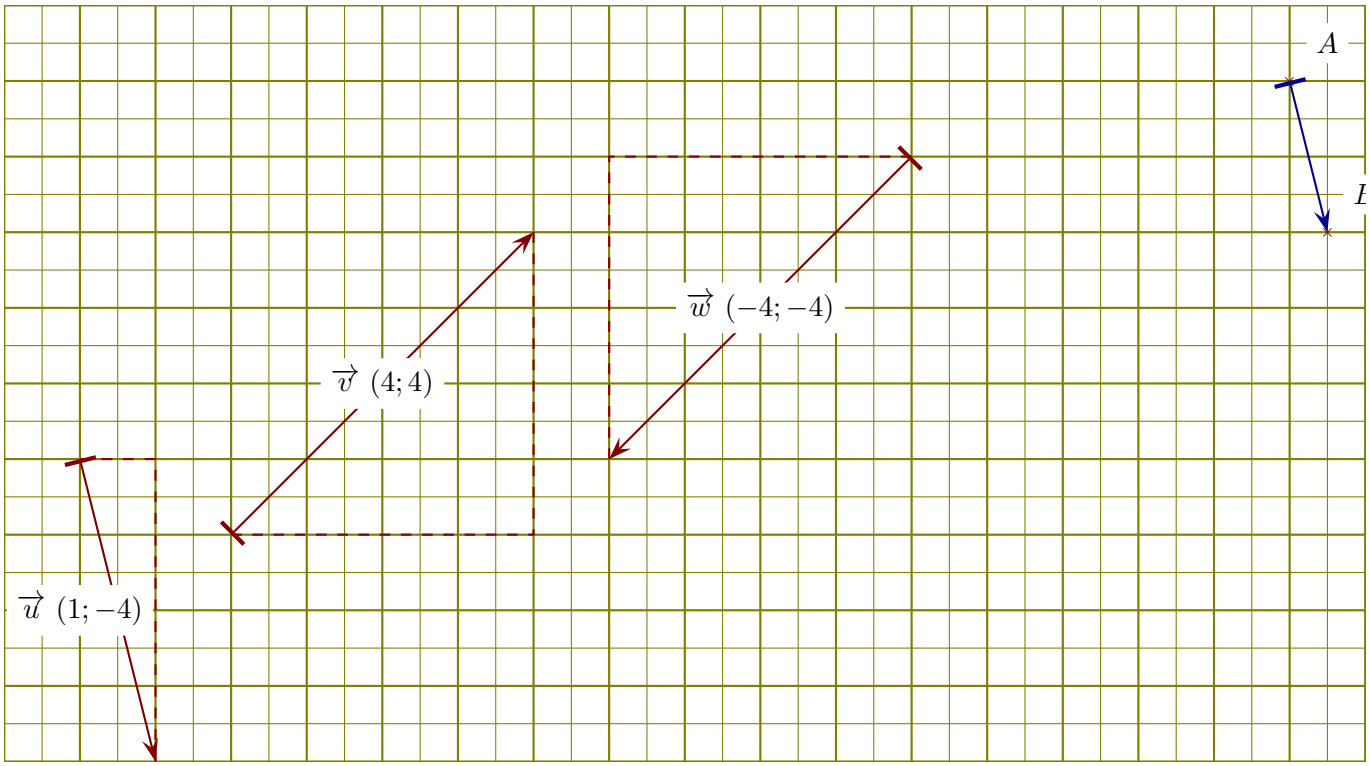


On se place dans un repère orthonormé et on considère les vecteurs $\overrightarrow{u}$, $\overrightarrow{v}$, et $\overrightarrow{w}$ ci-dessous.

**►1.** Lire les coordonnées de chacun des vecteurs $\overrightarrow{u}$, $\overrightarrow{v}$, et $\overrightarrow{w}$.

Un petit rappel : l'abscisse d'un vecteur est la différence d'abscisse entre le fin et le début du vecteur. Concernant le vecteur $\overrightarrow{u}$, son abscisse est 1. On lit également son ordonnée : 1. Donc les coordonnées de $\overrightarrow{u}$ sont $(1,-4)$. Des pointillés ont été ajoutés sur la figure pour faciliter la lecture des coordonnées. De même, les coordonnées de $\overrightarrow{v}$ sont $(4,4)$ et les coordonnées de $\overrightarrow{w}$ sont $(-4,-4)$.

**►2.** Placer un point B de sorte que le vecteur $\overrightarrow{AB}$ soit égal à $0.5 \times \overrightarrow{u}$.

Le plus simple pour répondre à cette question est de calculer les coordonnées du vecteur $0.5 \times \overrightarrow{u}$. Cela se fait en multipliant les coordonnées de $\overrightarrow{u}$ par 0.5, ce qui donne comme résultat $(0.5;-2.0)$. En partant du point A et en respectant ces coordonnées, on dessine un vecteur (en bleu sur la figure ci-dessus) qui indique l'emplacement du point B.

**►3.** Calculer les normes de chacun des vecteurs $\overrightarrow{u}$, $\overrightarrow{v}$, et $\overrightarrow{w}$.

$\|\overrightarrow{u}\| = \sqrt{(1)^2+(-4)^2} = \sqrt{1+16} = \sqrt{17}$.

De la même manière, on obtient : $\|\overrightarrow{v}\| = \sqrt{(4)^2+(4)^2} = \sqrt{16+16} = \sqrt{32} = 4\sqrt{2}$ et

$\|\overrightarrow{w}\| = \sqrt{(-4)^2+(-4)^2} = \sqrt{16+16} = \sqrt{32} = 4\sqrt{2}$.

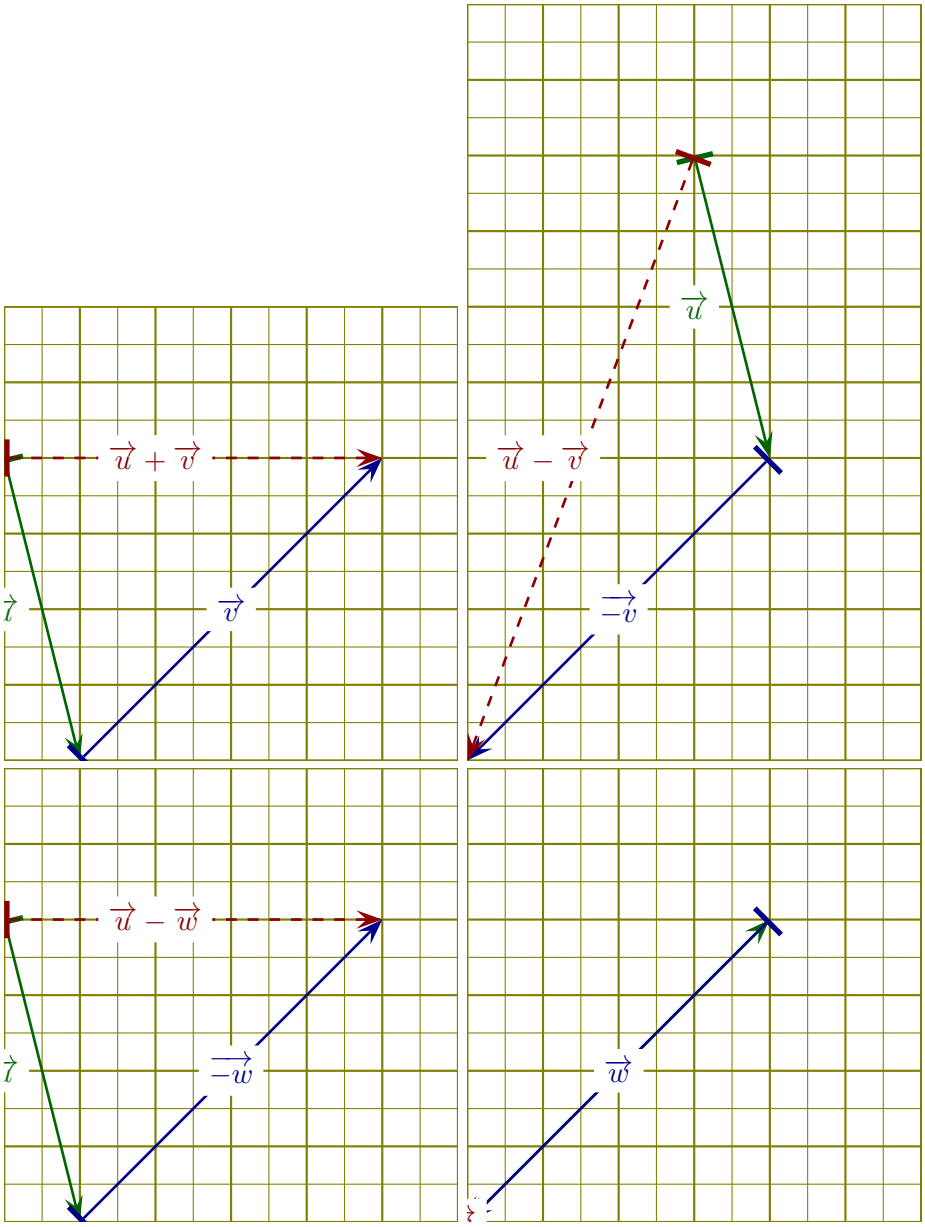

**►4.** Dessiner des représentants des vecteurs $\overrightarrow{u}+\overrightarrow{v}$, $\overrightarrow{u}-\overrightarrow{v}$, $\overrightarrow{u}-\overrightarrow{w}$ et $\overrightarrow{v}+\overrightarrow{w}$.

Pour dessiner les sommes ou différences de vecteurs, il faut les mettre "bouts à bouts", comme sur les figures qui suivent :

## Corrigé de l'exercice 2

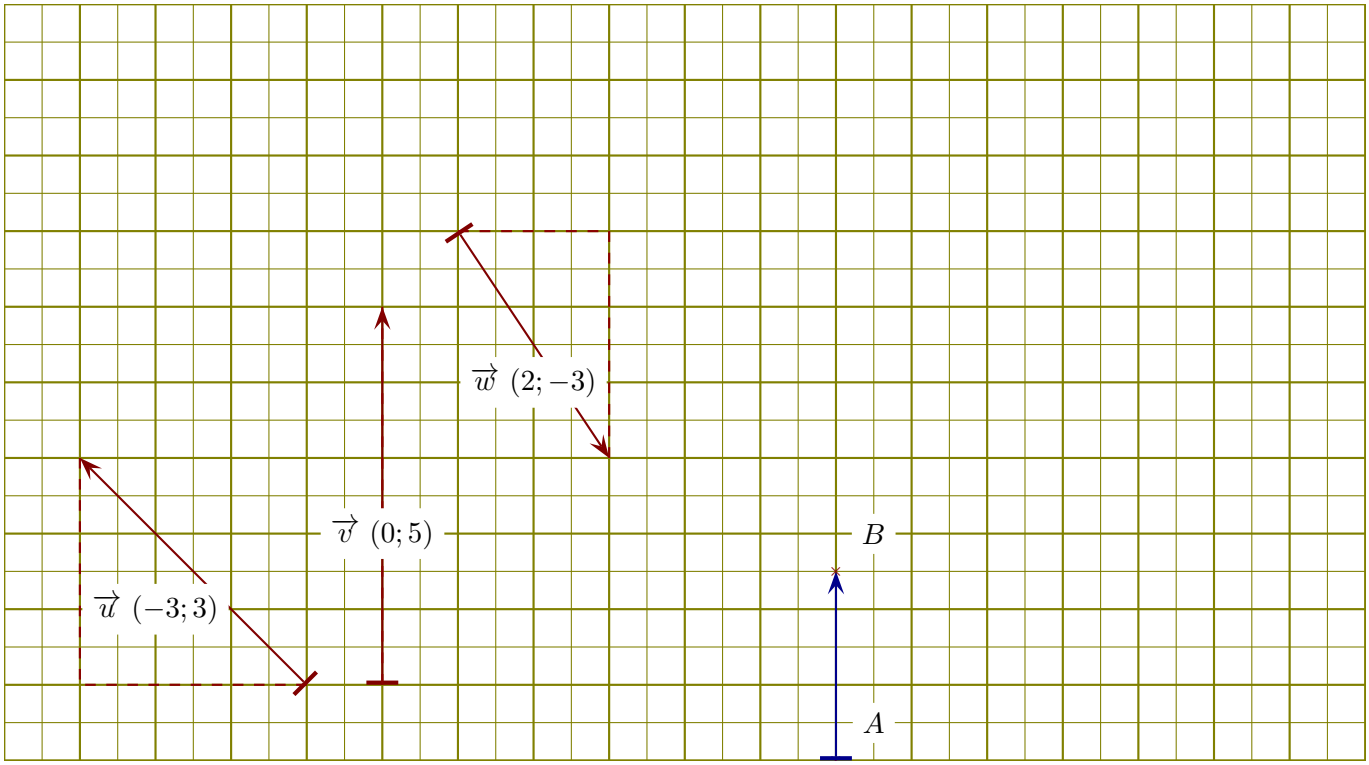


On se place dans un repère orthonormé et on considère les vecteurs $\overrightarrow{u}$, $\overrightarrow{v}$, et $\overrightarrow{w}$ ci-dessous.

**►1.** Lire les coordonnées de chacun des vecteurs $\overrightarrow{u}$, $\overrightarrow{v}$, et $\overrightarrow{w}$.

Un petit rappel : l'abscisse d'un vecteur est la différence d'abscisse entre le fin et le début du vecteur. Concernant le vecteur $\overrightarrow{u}$, son abscisse est $-3$. On lit également son ordonnée : $-3$. Donc les coordonnées de $\overrightarrow{u}$ sont $(-3,3)$. Des pointillés ont été ajoutés sur la figure pour faciliter la lecture des coordonnées. De même, les coordonnées de $\overrightarrow{v}$ sont $(0,5)$ et les coordonnées de $\overrightarrow{w}$ sont $(2,-3)$.

**►2.** Placer un point B de sorte que le vecteur $\overrightarrow{AB}$ soit égal à $0.5 \times \overrightarrow{v}$.

Le plus simple pour répondre à cette question est de calculer les coordonnées du vecteur $0.5 \times \overrightarrow{v}$. Cela se fait en multipliant les coordonnées de $\overrightarrow{v}$ par 0.5, ce qui donne comme résultat $(0.0;2.5)$. En partant du point A et en respectant ces coordonnées, on dessine un vecteur (en bleu sur la figure ci-dessus) qui indique l'emplacement du point B.

**►3.** Calculer les normes de chacun des vecteurs $\overrightarrow{u}$, $\overrightarrow{v}$, et $\overrightarrow{w}$.

$\|\overrightarrow{u}\| = \sqrt{(-3)^2+(3)^2} = \sqrt{9+9} = \sqrt{18} = 3\sqrt{2}$.

De la même manière, on obtient : $\|\overrightarrow{v}\| = \sqrt{(0)^2+(5)^2} = \sqrt{0+25} = \sqrt{25} = 5$ et

$\|\overrightarrow{w}\| = \sqrt{(2)^2+(-3)^2} = \sqrt{4+9} = \sqrt{13}$.

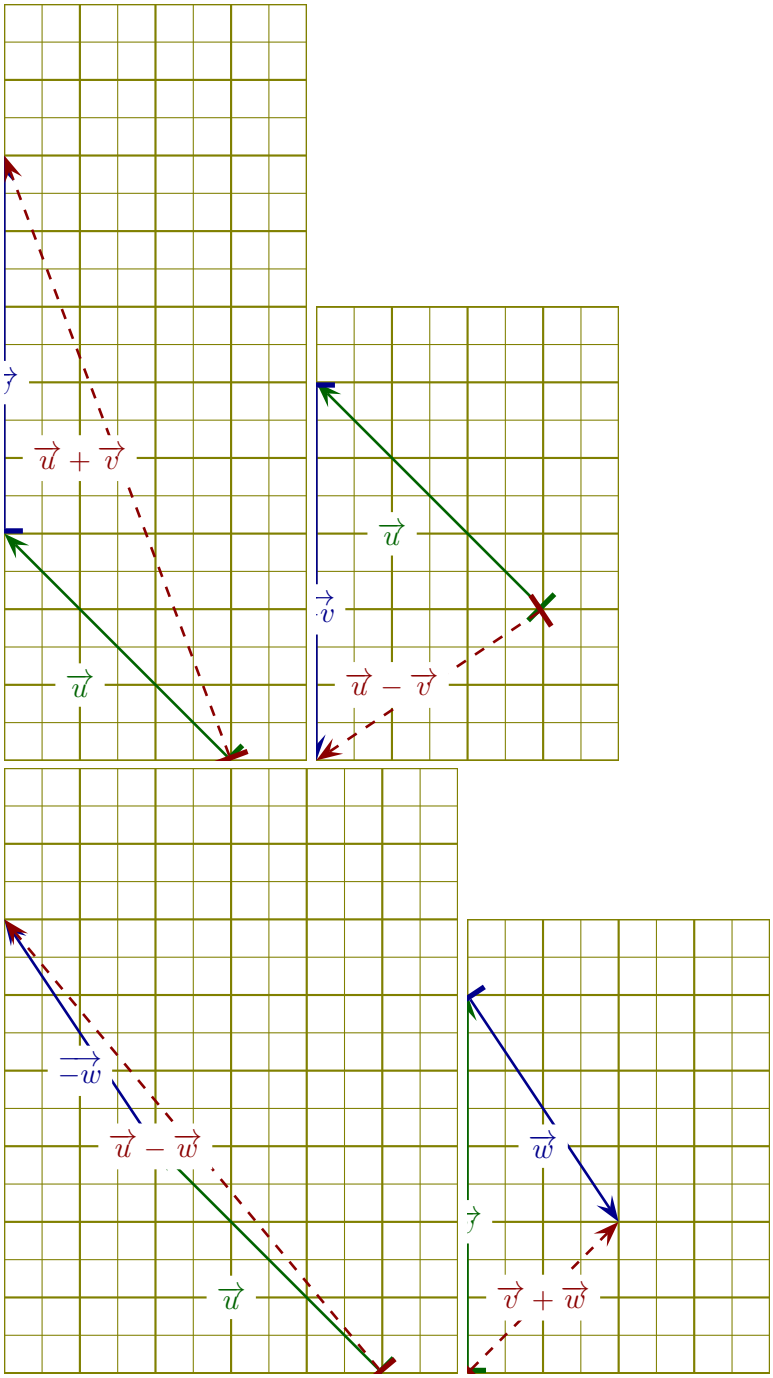

**►4.** Dessiner des représentants des vecteurs $\overrightarrow{u}+\overrightarrow{v}$, $\overrightarrow{u}-\overrightarrow{v}$, $\overrightarrow{u}-\overrightarrow{w}$ et $\overrightarrow{v}+\overrightarrow{w}$.

Pour dessiner les sommes ou différences de vecteurs, il faut les mettre "bouts à bouts", comme sur les figures qui suivent :

## Corrigé de l'exercice 3

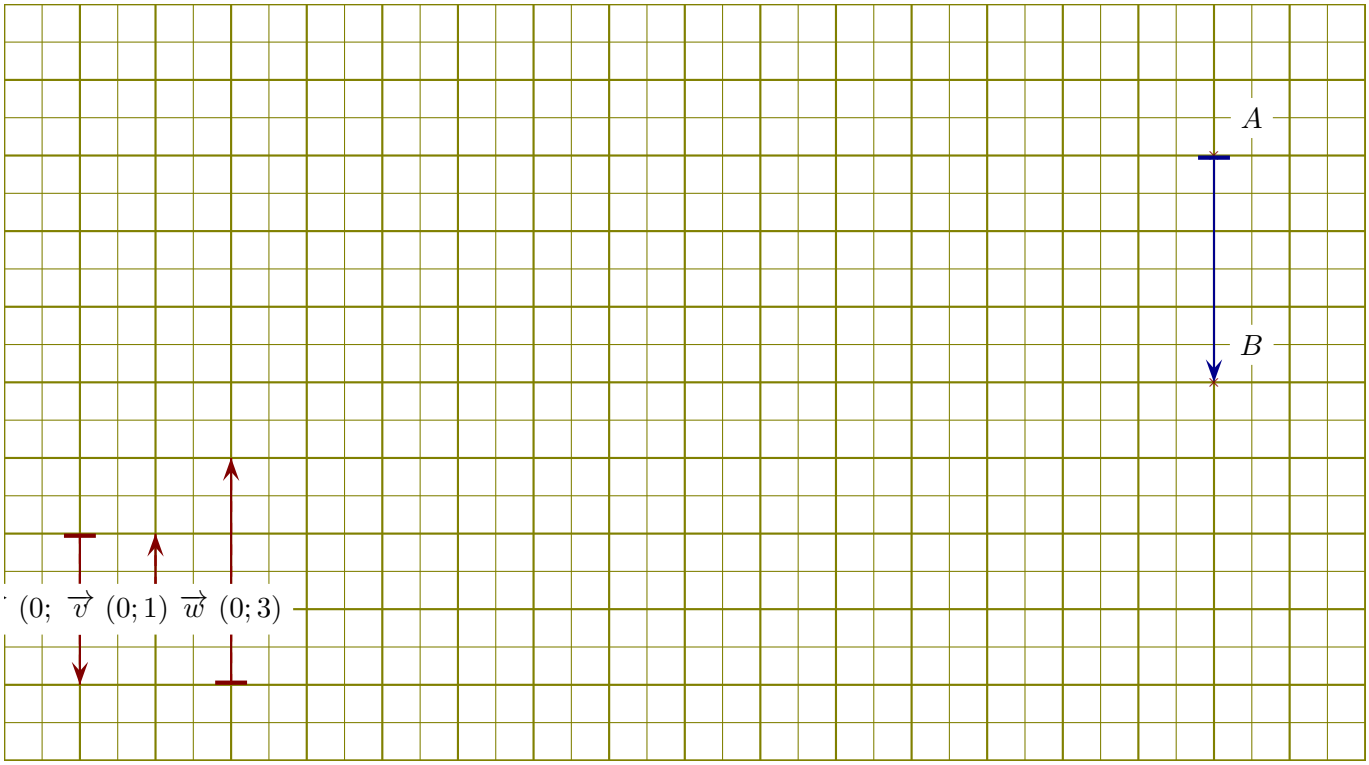


On se place dans un repère orthonormé et on considère les vecteurs $\overrightarrow{u}$, $\overrightarrow{v}$, et $\overrightarrow{w}$ ci-dessous.

**►1.** Lire les coordonnées de chacun des vecteurs $\overrightarrow{u}$, $\overrightarrow{v}$, et $\overrightarrow{w}$.

Un petit rappel : l'abscisse d'un vecteur est la différence d'abscisse entre le fin et le début du vecteur. Concernant le vecteur $\overrightarrow{u}$, son abscisse est 0. On lit également son ordonnée : 0. Donc les coordonnées de $\overrightarrow{u}$ sont $(0, -2)$. Des pointillés ont été ajoutés sur la figure pour faciliter la lecture des coordonnées. De même, les coordonnées de $\overrightarrow{v}$ sont $(0, 1)$ et les coordonnées de $\overrightarrow{w}$ sont $(0, 3)$.

**►2.** Placer un point B de sorte que le vecteur $\overrightarrow{AB}$ soit égal à $-1 \times \overrightarrow{w}$.

Le plus simple pour répondre à cette question est de calculer les coordonnées du vecteur $-1 \times \overrightarrow{w}$. Cela se fait en multipliant les coordonnées de $\overrightarrow{w}$ par $-1$, ce qui donne comme résultat $(0; -3)$. En partant du point A et en respectant ces coordonnées, on dessine un vecteur (en bleu sur la figure ci-dessus) qui indique l'emplacement du point B.

**►3.** Calculer les normes de chacun des vecteurs $\overrightarrow{u}$, $\overrightarrow{v}$, et $\overrightarrow{w}$.

$\|\overrightarrow{u}\| = \sqrt{(0)^2 + (-2)^2} = \sqrt{0+4} = \sqrt{4} = 2$.

De la même manière, on obtient : $\|\overrightarrow{v}\| = \sqrt{(0)^2 + (1)^2} = \sqrt{0+1} = \sqrt{1}$ et

$\|\overrightarrow{w}\| = \sqrt{(0)^2 + (3)^2} = \sqrt{0+9} = \sqrt{9} = 3$.

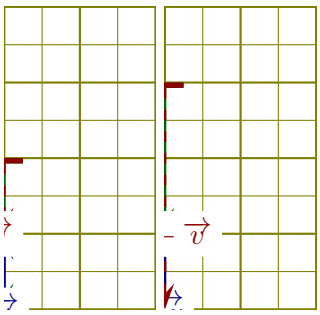

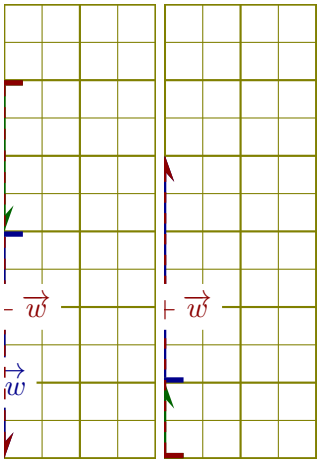

**►4.** Dessiner des représentants des vecteurs $\overrightarrow{u} + \overrightarrow{v}$, $\overrightarrow{u} - \overrightarrow{v}$, $\overrightarrow{u} - \overrightarrow{w}$ et $\overrightarrow{v} + \overrightarrow{w}$.

Pour dessiner les sommes ou différences de vecteurs, il faut les mettre "bouts à bouts", comme sur les figures qui suivent :

$\overrightarrow{w}$
$\overrightarrow{w}$
$\overrightarrow{w}$