EXERCICE 1B.1

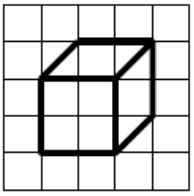

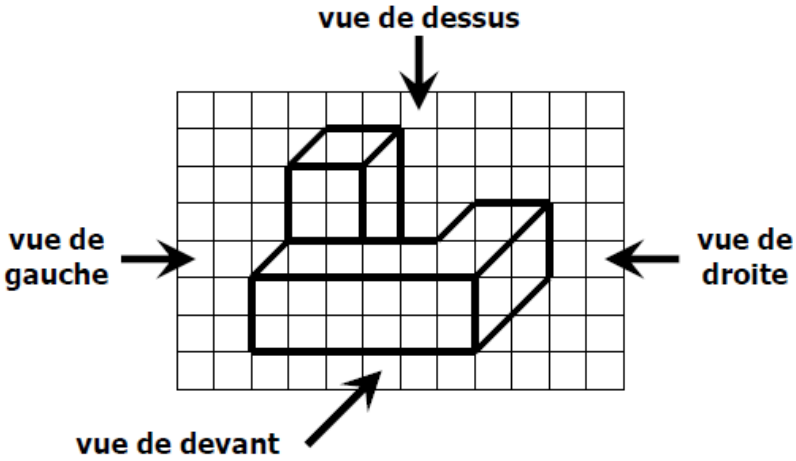

Le solide ci-contre est constitué par des cubes empilés :

On a dessiné la **vue de devant** et la **vue de gauche** de ce solide. De la même façon, dessiner la **vue de dessus** et la **vue de droite.**

vue de devant

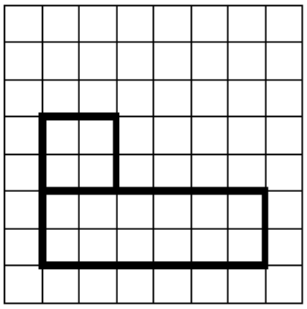

vue de gauche

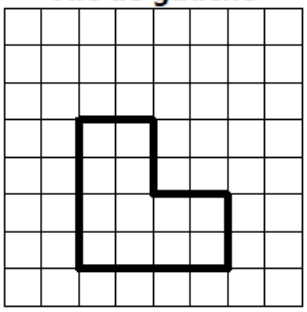

vue de dessus

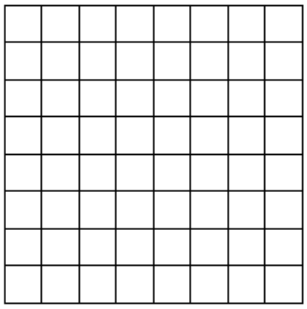

vue de droite

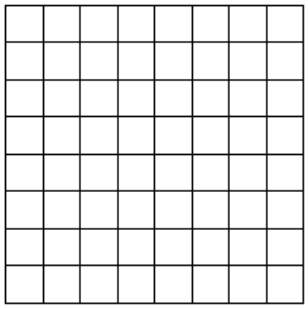

EXERCICE 1B.2

Dessiner les quatre vues de l'objet suivant :

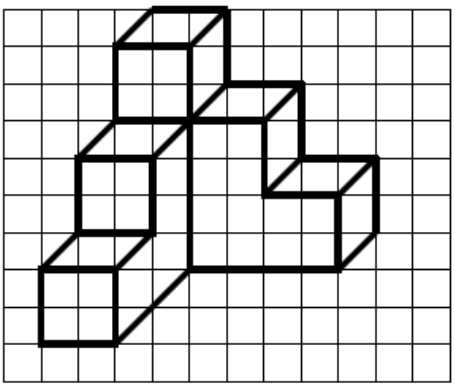

vue de devant

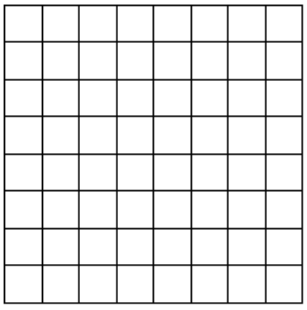

vue de dessus

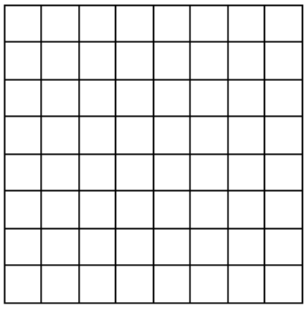

vue de gauche

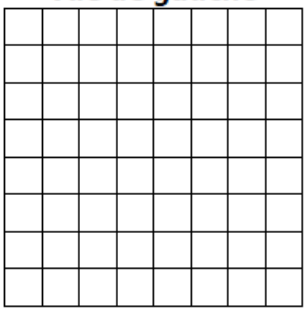

vue de droite

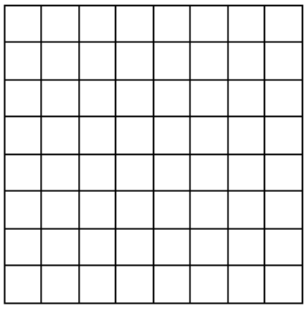

EXERCICE 1B.3

Représenter l'objet en perspective à partir des 3 vues données, puis dessiner la vue de droite.

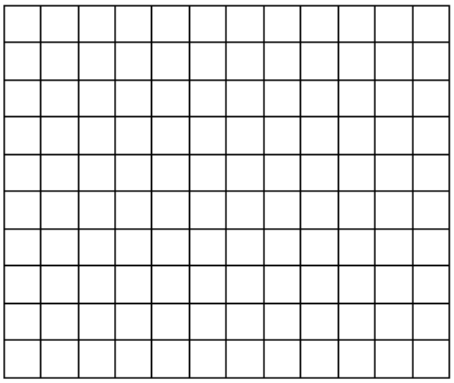

vue de devant

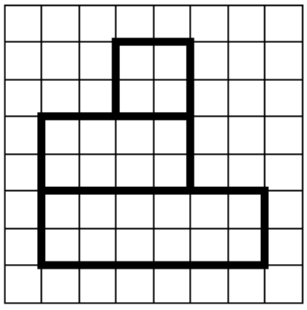

vue de dessus

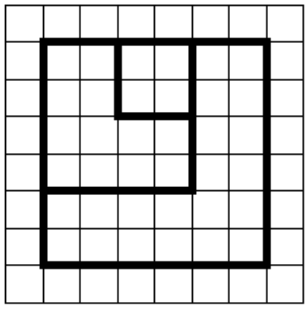

vue de gauche

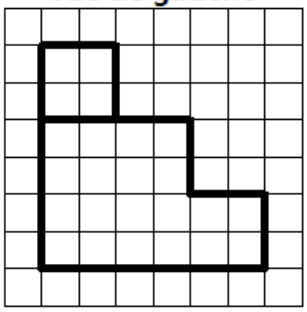

vue de droite

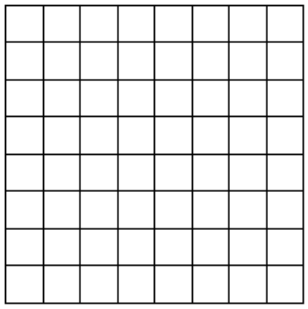