La Providence - Montpellier

CORRIGE – M. QUET

EXERCICE 1 – Transformer chaque égalité :

$x = 6$	$+8$	$x+8=14$
$x = 7$	$\times 4$	$4x = 28$
$x = -5$	$+12$	$x + 12 = 7$
$x = -14$	$\times 3$	$3x = -42$
$x = 7$	-5	$x - 5 = 2$
$x = -2$	-17	$x - 17 = -19$
$x = 6$	$\times(-5)$	$-5x = -30$
$x = -9$	$\times(-6)$	$-6x = 54$
$-7 = x$	$\times 11$	$-77 = 11x$
$x = 6$	$\times(-8)$	$-8x = -48$

EXERCICE 2 – Transformer chaque égalité :

$x + 7 = 6$	-7	$x = -1$
$-5x = 7$	$\times 3$	$-15x = 21$
$x - 9 = -5$	$+15$	$x + 6 = 10$
$-2x = -8$	$\times 3$	$-6x = -24$
$3 - x = 7$	-5	$-2 - x = 2$
$3x = 5$	$\times(-2)$	$-6x = -10$
$3x = 7$	$: 3$	$x = \frac{7}{3}$
$\frac{1}{3}x = -9$	$\times(-6)$	$-2x = 54$
$7 = -5x$	$: (-5)$	$-1{,}4 = x$
$-\frac{3}{4}x = 6$	$\times(-4)$	$3x = -24$

EXERCICE 3 – Compléter les pointillés :

$x = 6$	$\times 3$	$3x = 18$
$x = 7$	$\times 5$	$5x = 35$
$x = -5$	$+8$	$x + 8 = 3$
$x = -8$	-9	$x - 9 = -17$
$x = 7$	$\times(-2)$	$-2x = -14$
$x = 6$	$\times(-7)$	$-7x = -42$
$-5 = x$	$\times 6$	$-30 = 6x$
$x = -5$	$\times(-5)$	$-5x = 25$
$-2x = 3$	$\times(-3)$	$6x = -9$
$x = 7$	$\times(-8)$	$-8x = -56$

EXERCICE 4 – Compléter les pointillés afin d'isoler la variable x :

$x + 7 = 6$	-7	$x = -1$
$x + 9 = -4$	-9	$x = -13$
$x - 9 = -5$	$+9$	$x = 4$
$5x = -45$	$: 5$	$x = -9$
$-3x = 21$	$: (-3)$	$x = -7$
$-5x = 6$	$: (-5)$	$x = -1{,}2$
$\frac{1}{3}x = -4$	$\times 3$	$x = -12$
$-3x = -5$	$: (-3)$	$x = 5/3$
$-\frac{1}{7}x = -8$	$\times(-7)$	$x = 8/7$
$-13x = 9$	$:(-13$	$x = -9/13$